お金の計算①

日付：　　年　　月　　日

■四角の中のお札と小銭を全て足すと、いくらになるか計算してみましょう。

①

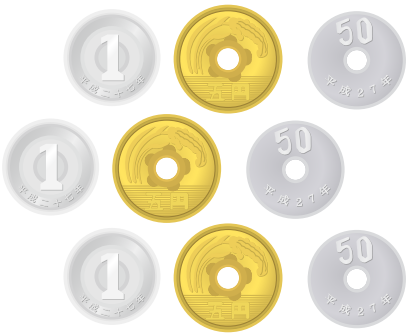

答　　円

②

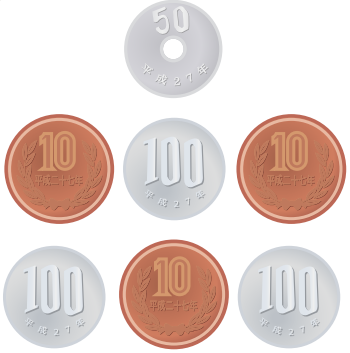

答　　円

③

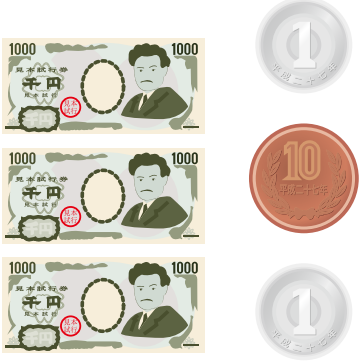

答　　円

④

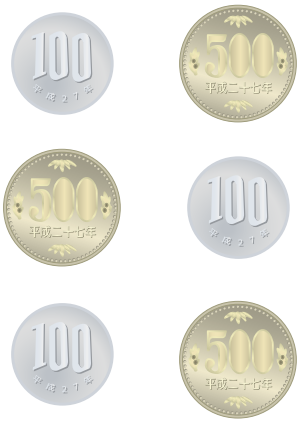

答　　円

⑤

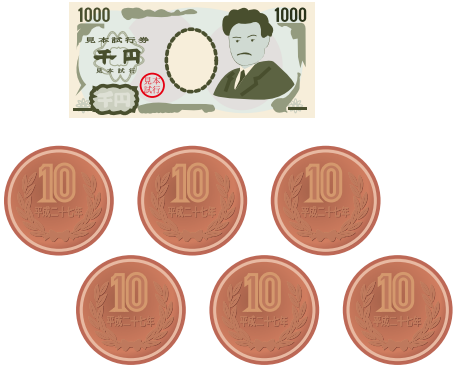

答　　円

⑥

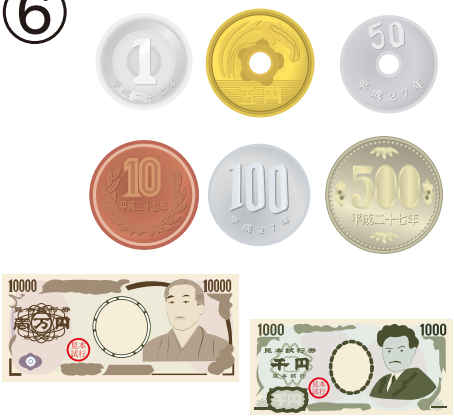

答　　円

⑦

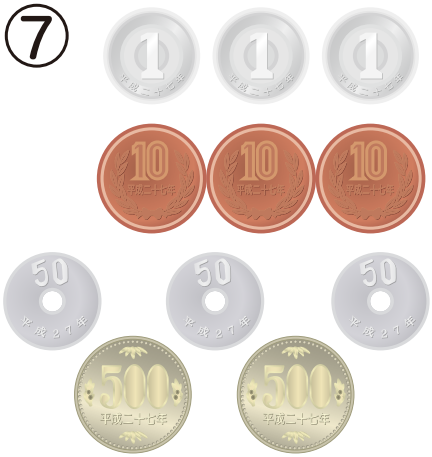

答　　円

⑧

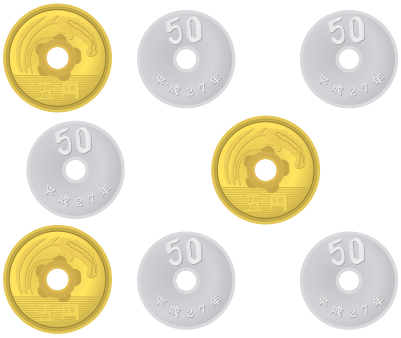

答　　円

⑨

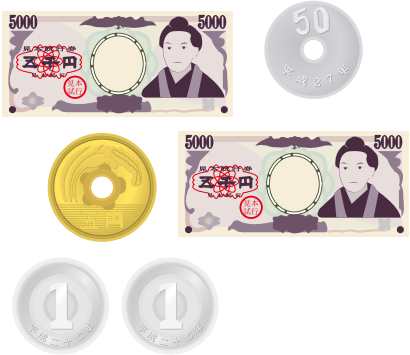

答　　円